いくつといくつ？

がつ　　にち　　なまえ

□のなかにあてはまるすうじをいれてね

8
3 と □

3
2 と □

5
1 と □

7
5 と □

9
6 と □

6
1 と □

4
2 と □

6
3 と □

8
4 と □

10
3 と □

5
4 と □

7
1 と □