いくつといくつ？

がつ　　にち　　なまえ

□のなかにあてはまるすうじをいれてね

8
7 と □

6
2 と □

5
1 と □

7
6 と □

9
2 と □

7
3 と □

10
4 と □

6
5 と □

8
5 と □

10
7 と □

5
2 と □

9
4 と □