たりないぶんを足してみよう　がつ　にち　なまえ

1　●の かずが ぜんぶで 8になるように●をかきましょう。

①
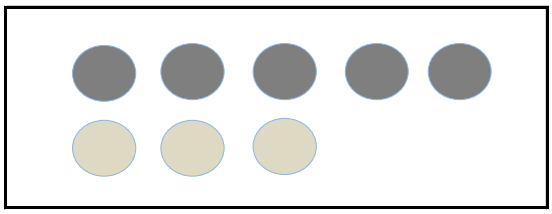

②
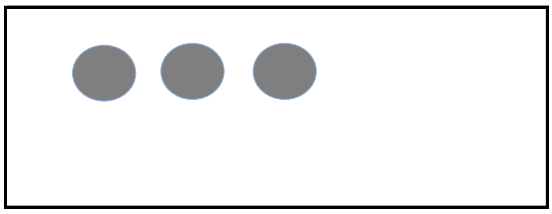

③
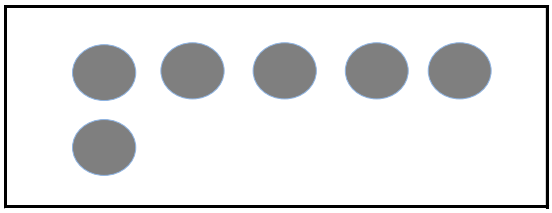

④
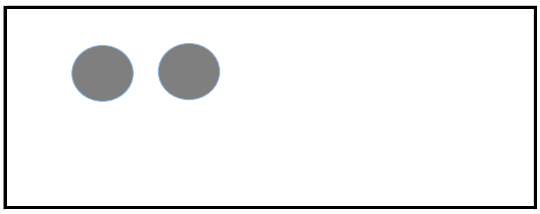

⑤
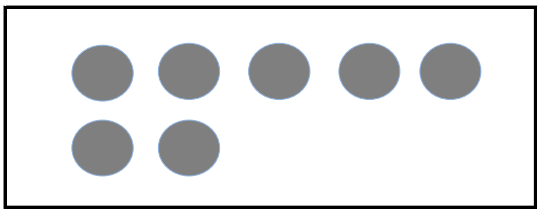

⑥
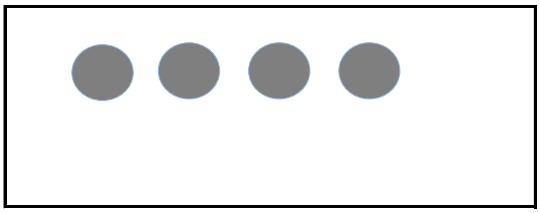

2　ひだりとみぎの ●のかずが ぜんぶで8になるように みぎの□に●をかきましょう。

①
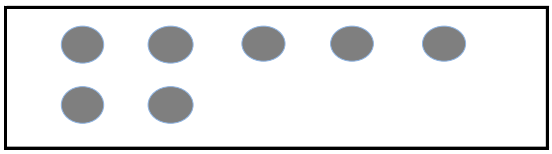
と
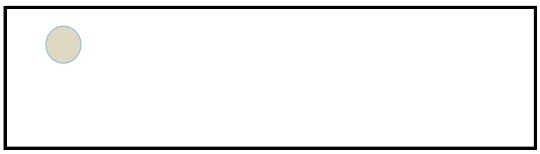

②
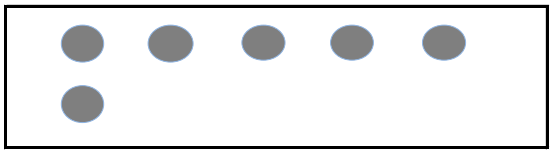
と

③
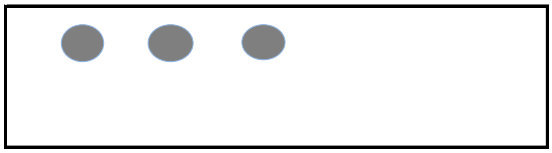
と

④
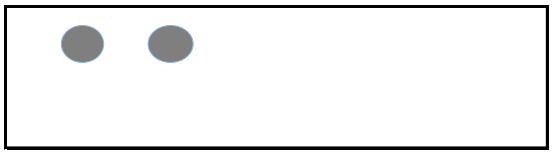
と

⑤
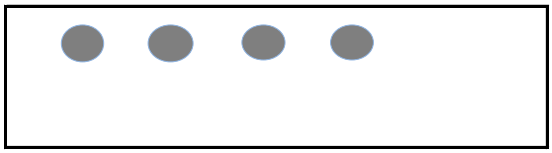
と